Géométrie	Les polygones	

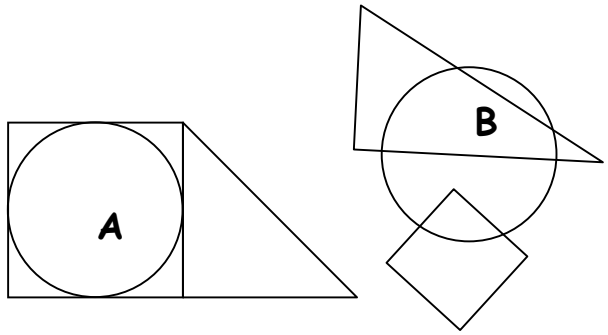

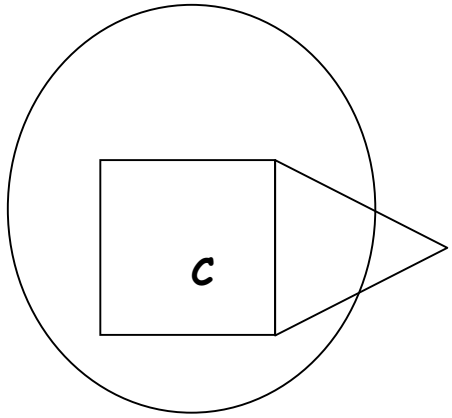

Donne le nom des figures : je vois un ……, un …… et un ……

<u>Ecris la lettre de la figure :</u>

Le carré est contenu dans le cercle :……

Le triangle a un côté commun au carré : ……

Le cercle coupe le triangle en 4 points : ……

Géométrie	Les polygones	

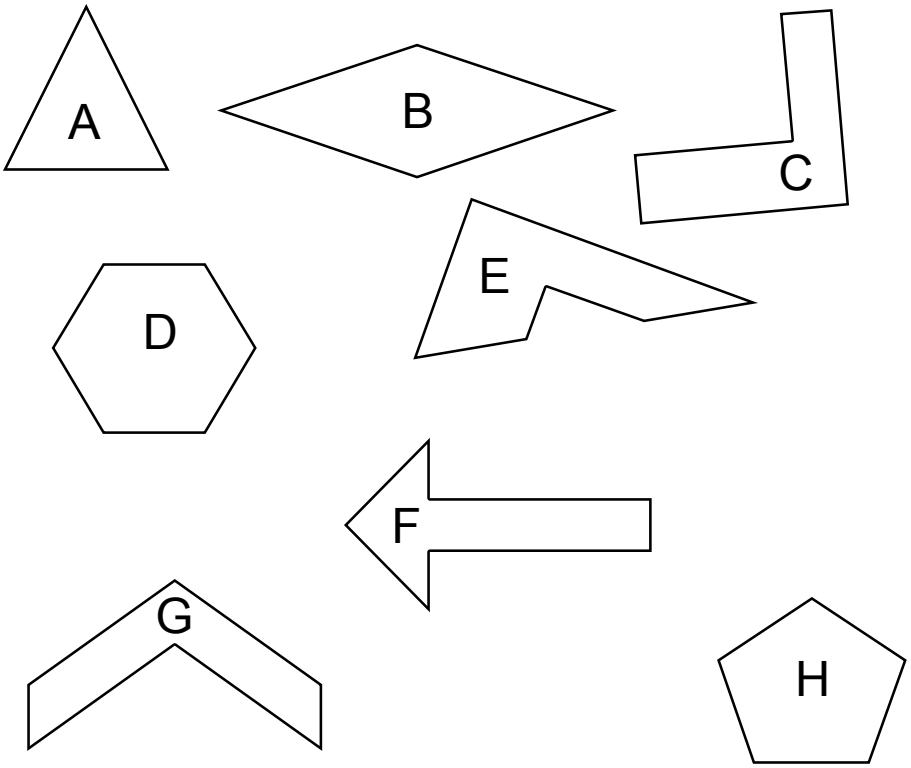

<u>Voici une série de polygones. Tu complètes le tableau ci-contre</u>

	nombre de côtés	nombre de sommets
A		
B		
C		
D		
E		
F		
G		
H		

Géométrie	Les polygones	

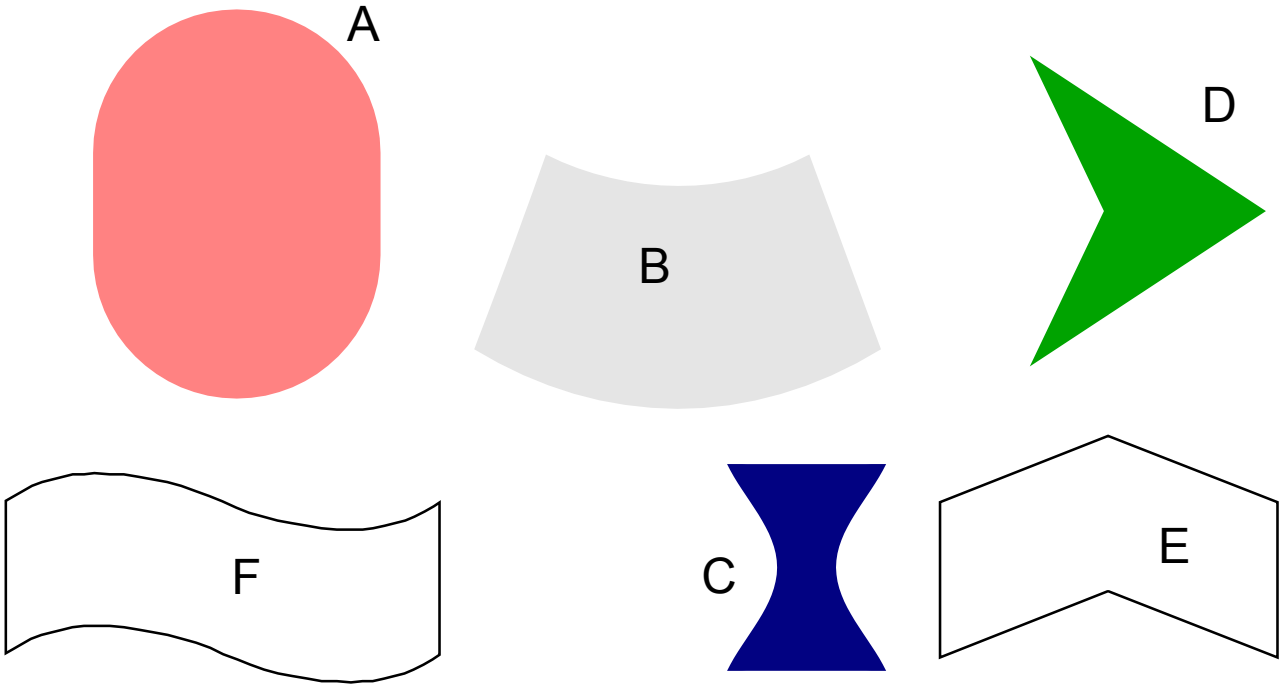

Parmi les figures suivantes, indique celles qui sont un polygone.

Géométrie	Les polygones	

<u>Sur la feuille blanche, tu traces un polygone</u>

- **à 4 côtés**
- **à 6 côtés**

à 8 côtés